TEMA 4:

TRAZADO DE ÁNGULOS CON LAS REGLAS.

1. ÁNGULOS DEL CARTABÓN.

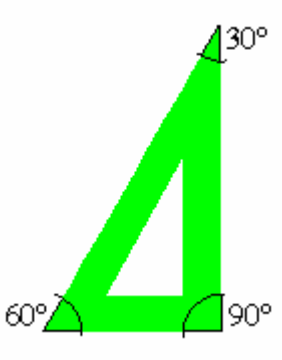

Los ángulos que pueden formarse directamente con el cartabón don de 30º, 60º y 90º:

2. ÁNGULOS DE LA ESCUADRA.

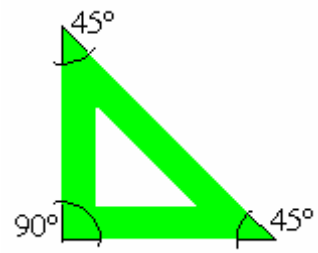

Los ángulos que pueden formarse directamente con la escuadra son de 45º, 90º y 45º:

3. TRAZADO DE ÁNGULOS CON LA ESCUADRA Y EL CARTABÓN.

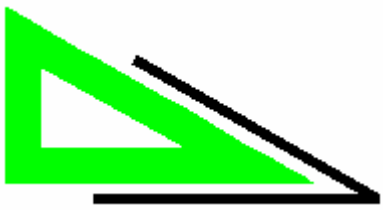

Ángulo de 30º

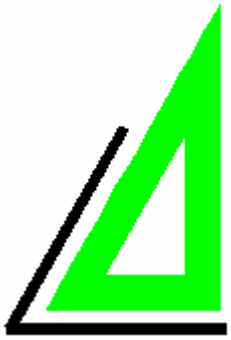

Ángulo de 60º

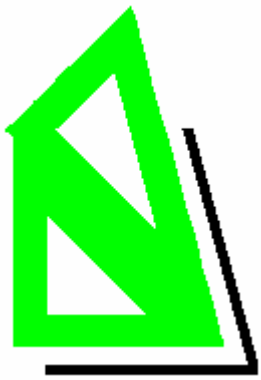

Ángulo de 75º

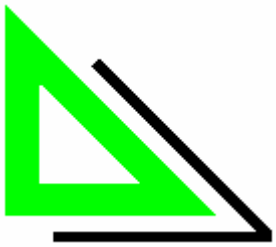

Ángulo de 45º

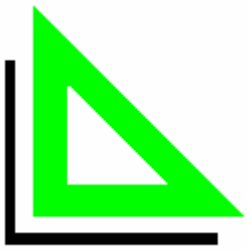

Ángulo de 90º

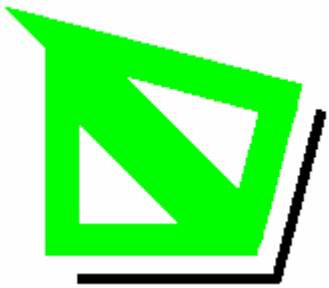

Ángulo de 105º

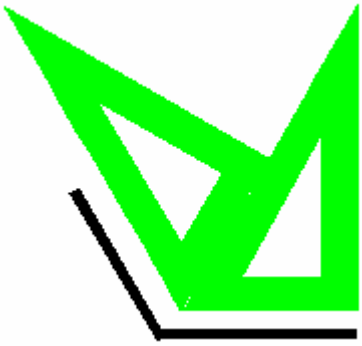

Ángulo de 120º

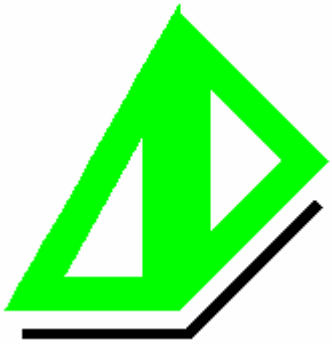

Ángulo de 135º

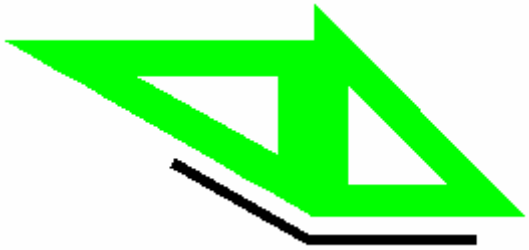

Ángulo de 150º

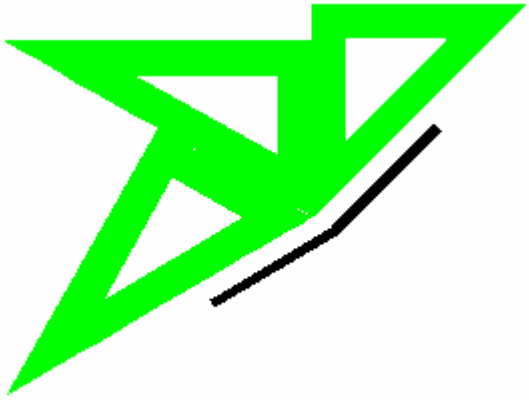

Ángulo de 165º

Ángulo de 180º

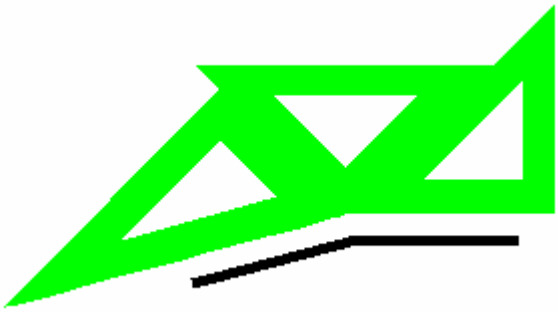

Ángulo de 195º

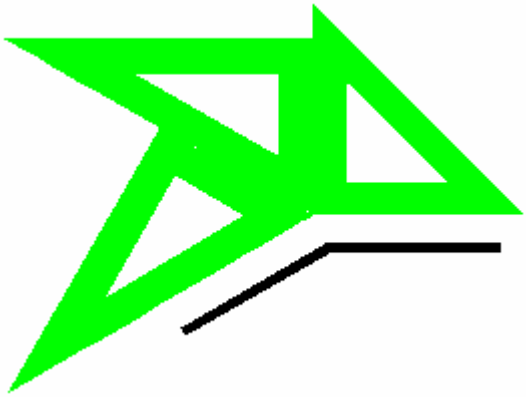

Ángulo de 210º

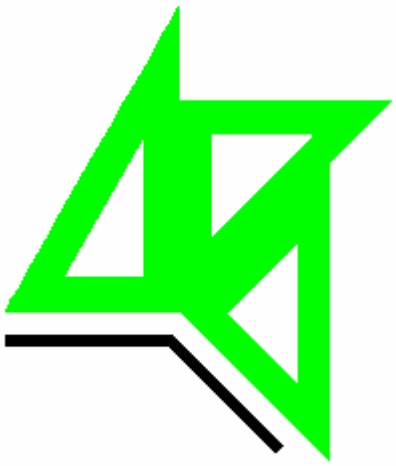

Ángulo de 225º

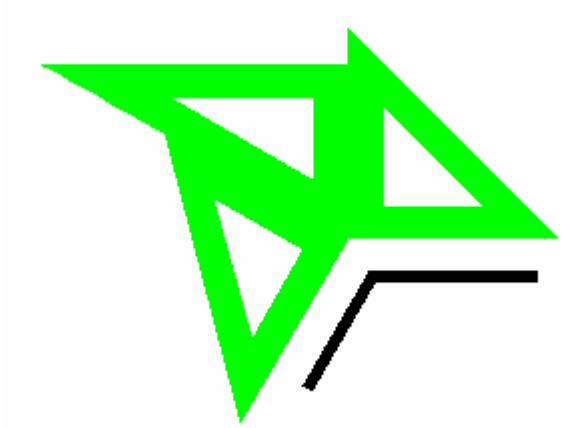

Ángulo de 240º

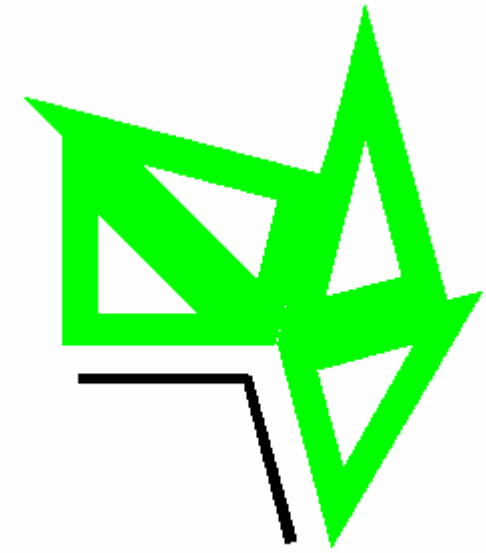

Ángulo de 255º

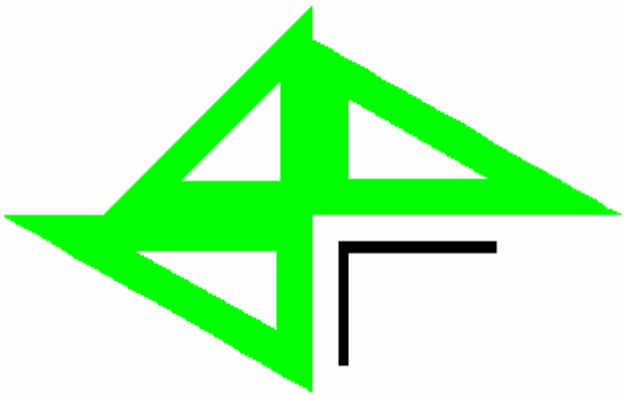

Ángulo de 270º

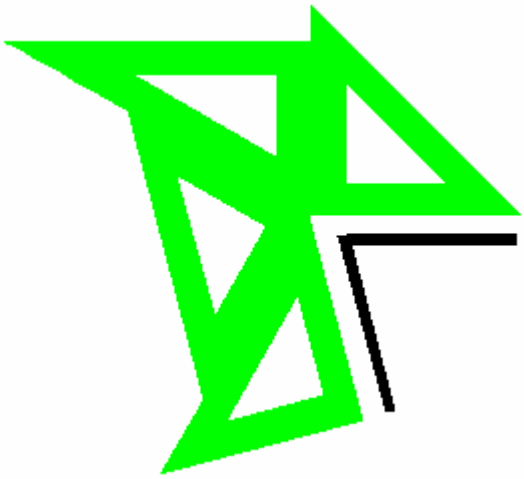

Ángulo de 285º

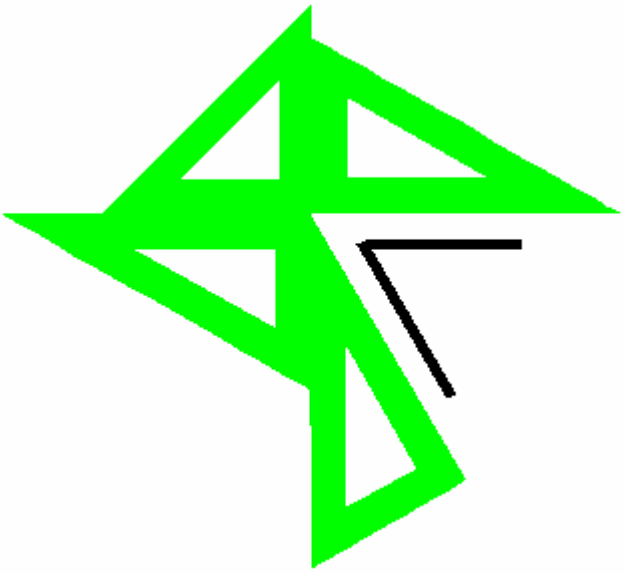

Ángulo de 300º

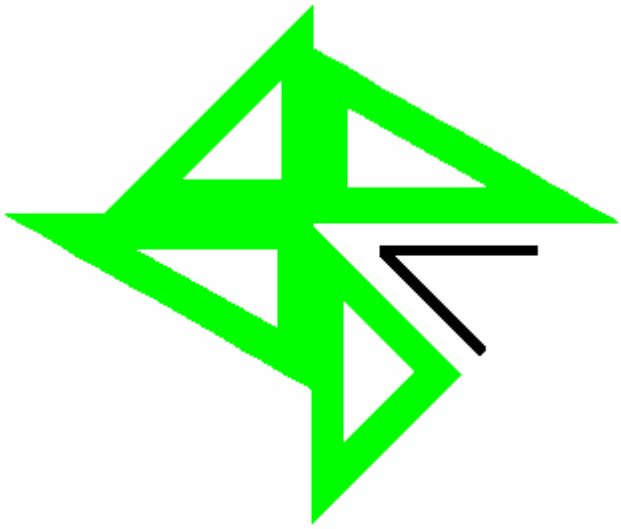

Ángulo de 315º

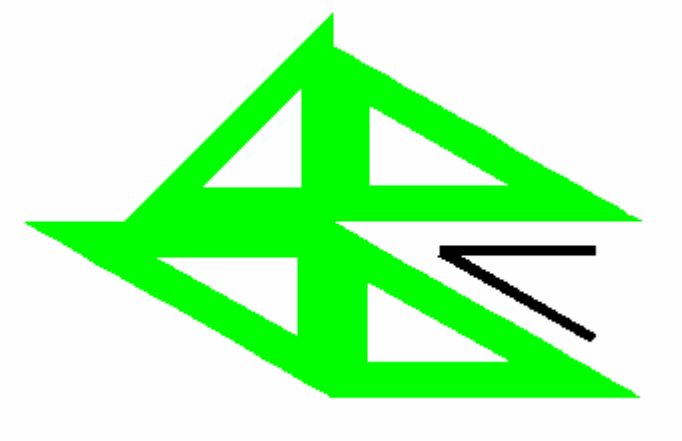

Ángulo de 330º

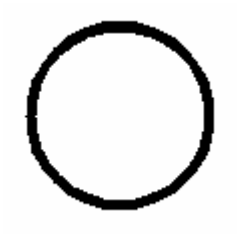

Ángulo de 360º